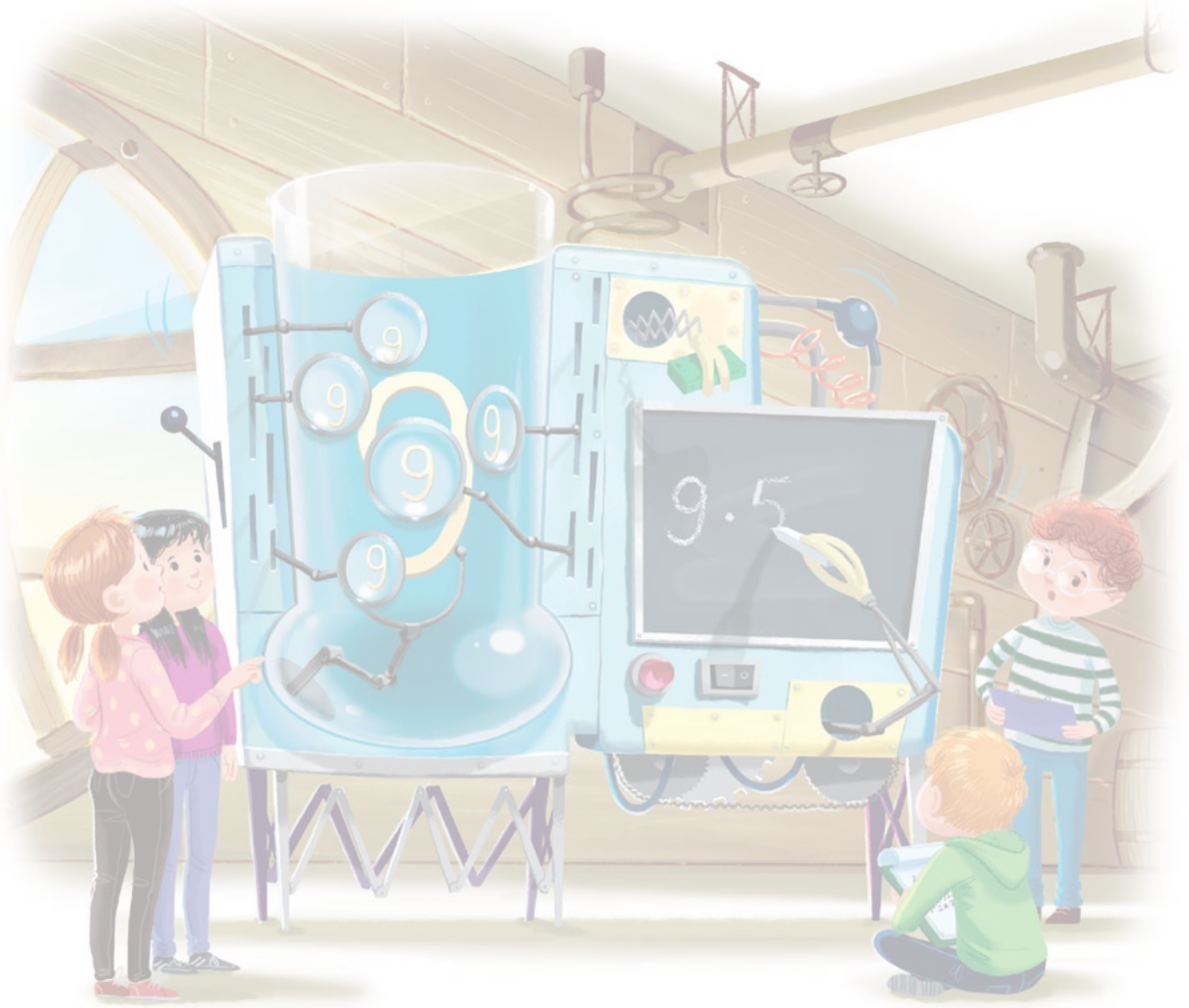

KARTY PRACY

1
CZĘŚĆ

nasza
szkoła
matematyka

1.

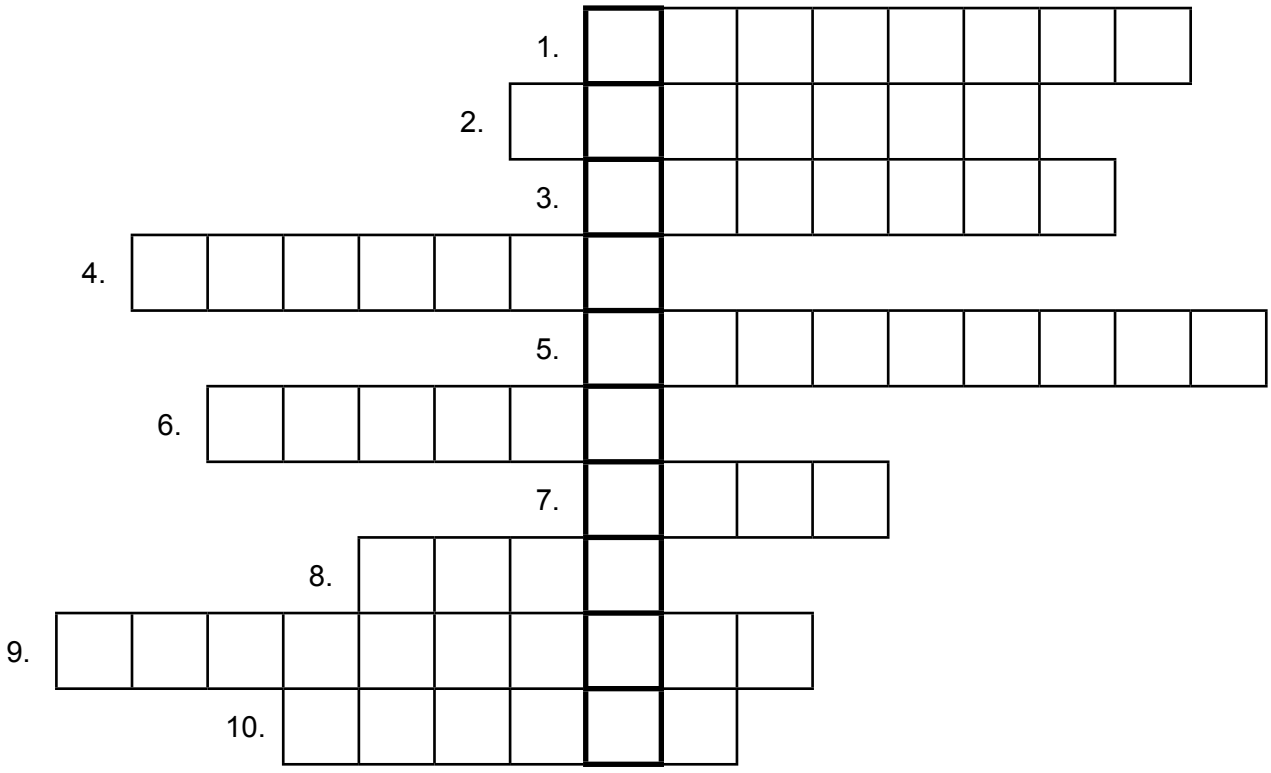

Rozwiąż krzyżówkę i zapisz hasło.

1. Nazwa miesiąca, w którym rozpoczynasz rok szkolny.
2. Jeden z dwunastu w roku.
3. Siedem dni to...
4. 60 minut to...
5. Jest południe. Godzina wcześniej niż południe to godzina...
6. Zegar, który o określonej porze wydaje dźwięk.
7. Jeden z zimowych miesięcy.
8. 24 godziny to...
9. Druga po południu to...
10. Godzina 12 w nocy to...

Hasło:

1. Kartki z kalendarza. Wykorzystaj je do ćwiczeń w zadaniu 4, s. 7 oraz w zadaniu 5, s. 9 z podręcznika.

SIERPIEŃ						
Pn.	**Wt.**	**Śr.**	**Czw.**	**Pt.**	**Sob.**	**Niedz.**
						1
2	3	4	5	6	7	**8**
9	10	11	12	13	14	**15**
16	17	18	19	20	21	**22**
23	24	25	26	27	28	**29**
30	31					

WRZESIEŃ						
Pn.	**Wt.**	**Śr.**	**Czw.**	**Pt.**	**Sob.**	**Niedz.**
		1	2	3	4	5
6	7	8	9	10	11	12
13	14	15	16	17	18	19
20	21	22	23	24	25	26
27	28	29	30			

2. Zapisz daty na różne sposoby.

15.07.	15 VII	15 lipca
30.05.	30 V	
		24 września
	10 I	
19.02.		

3. Uporządkuj daty z tabeli od najwcześniejszej do najpóźniejszej.

KARTA PRACY NR 3 IMIĘ: ……..…… DATA: ……

1.

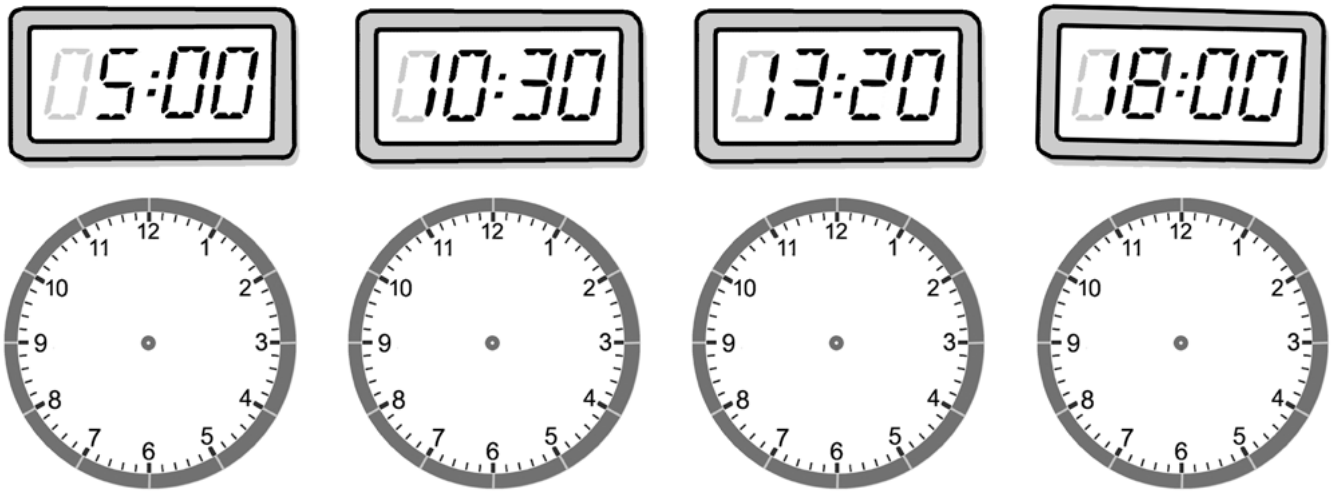

Dorysuj wskazówki na tarczach zegarowych tak, aby wskazywały czas o godzinę późniejszy od zegarów z wyświetlaczem.

2.

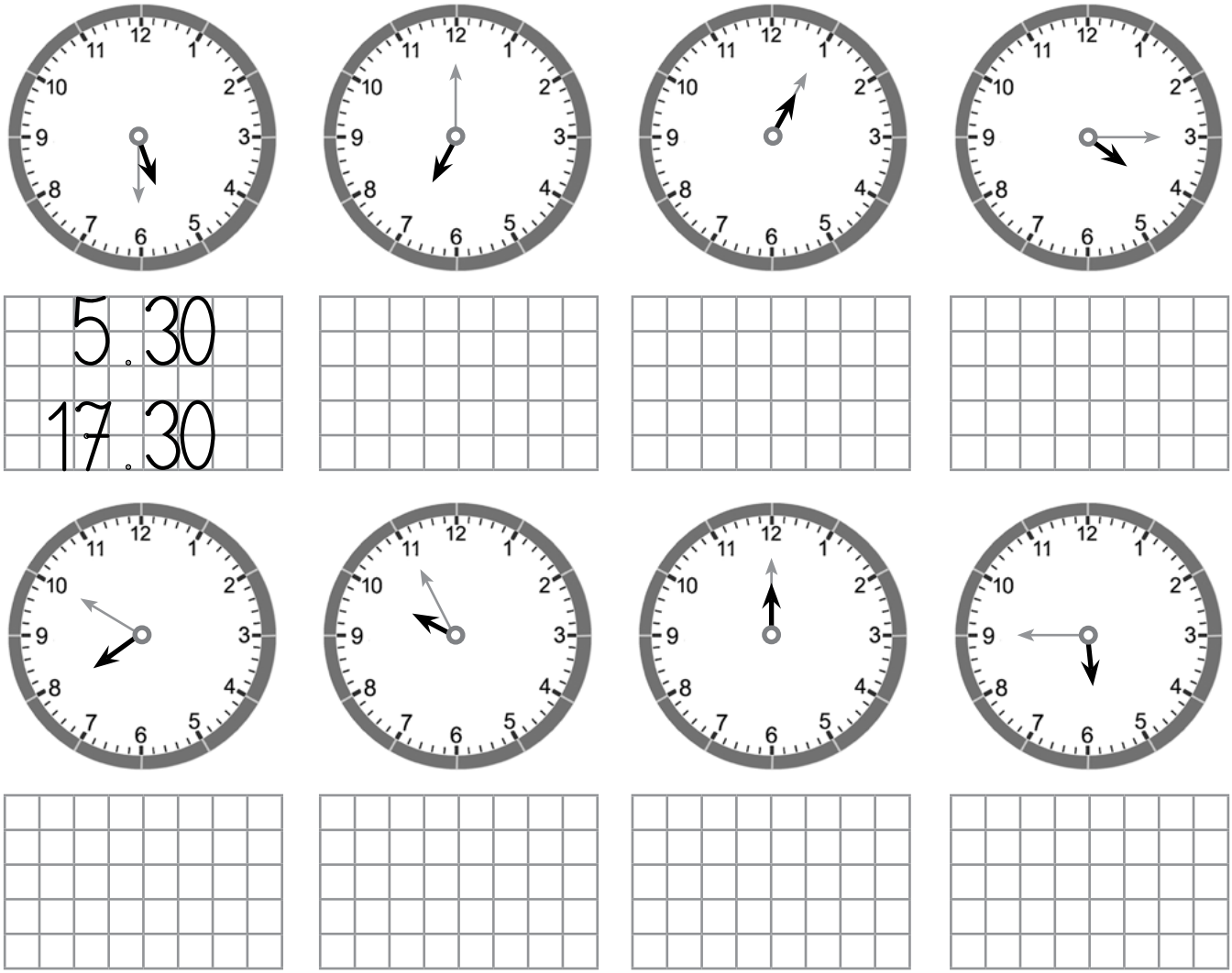

Zapisz godziny przedpołudniowe i popołudniowe na zegarach.

IMIĘ: ……..…… DATA: ……

1.

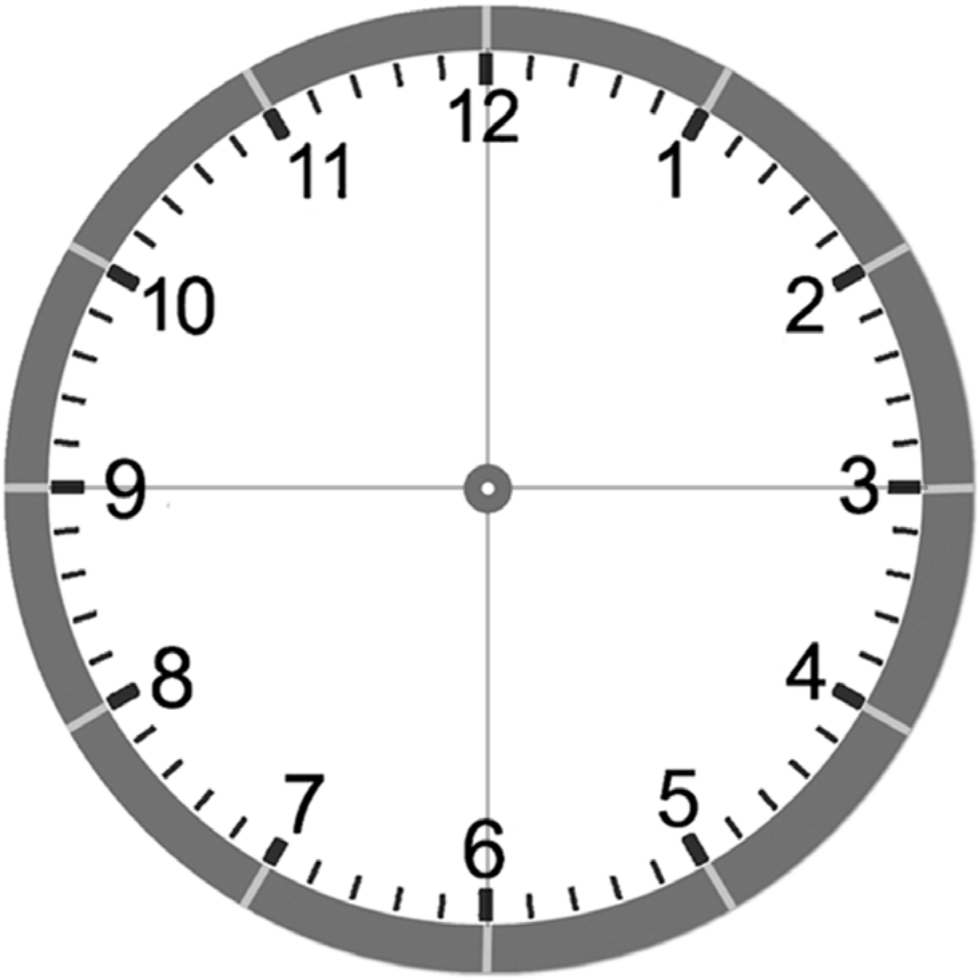

Zamaluj kwadrans na tarczy zegara.

2.

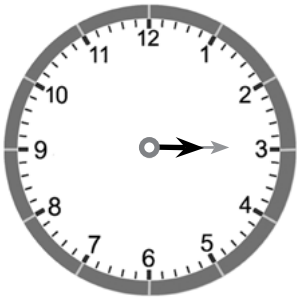

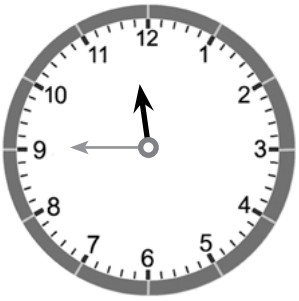

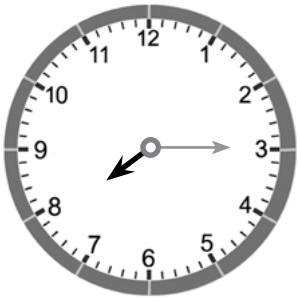

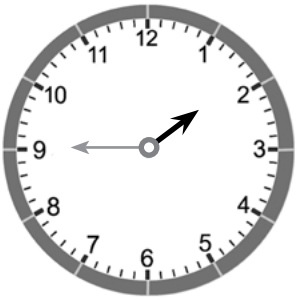

Zapisz godziny, używając słowa „kwadrans”.

IMIĘ: ……..…… DATA: ……

3. Dorysuj wskazówki zegara tak, aby pokazywały podane godziny.

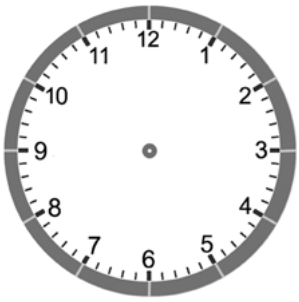

za kwadrans siódma

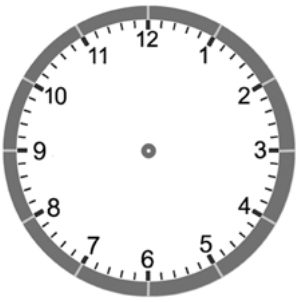

kwadrans po piątej

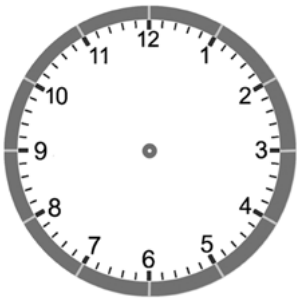

za kwadrans czwarta

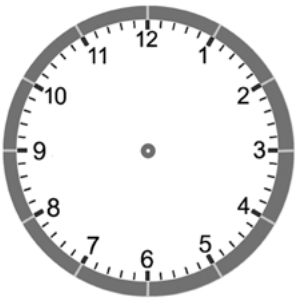

kwadrans po dziewiątej

4. Zapisz, ile to minut.

Godzina to ☐☐ minut.

Kwadrans to ☐☐ minut.

Cztery kwadranse to ☐☐ minut.

Pół godziny to ☐☐ minut.

Trzy kwadranse to ☐☐ minut.

Dwa kwadranse to ☐☐ minut.

1.

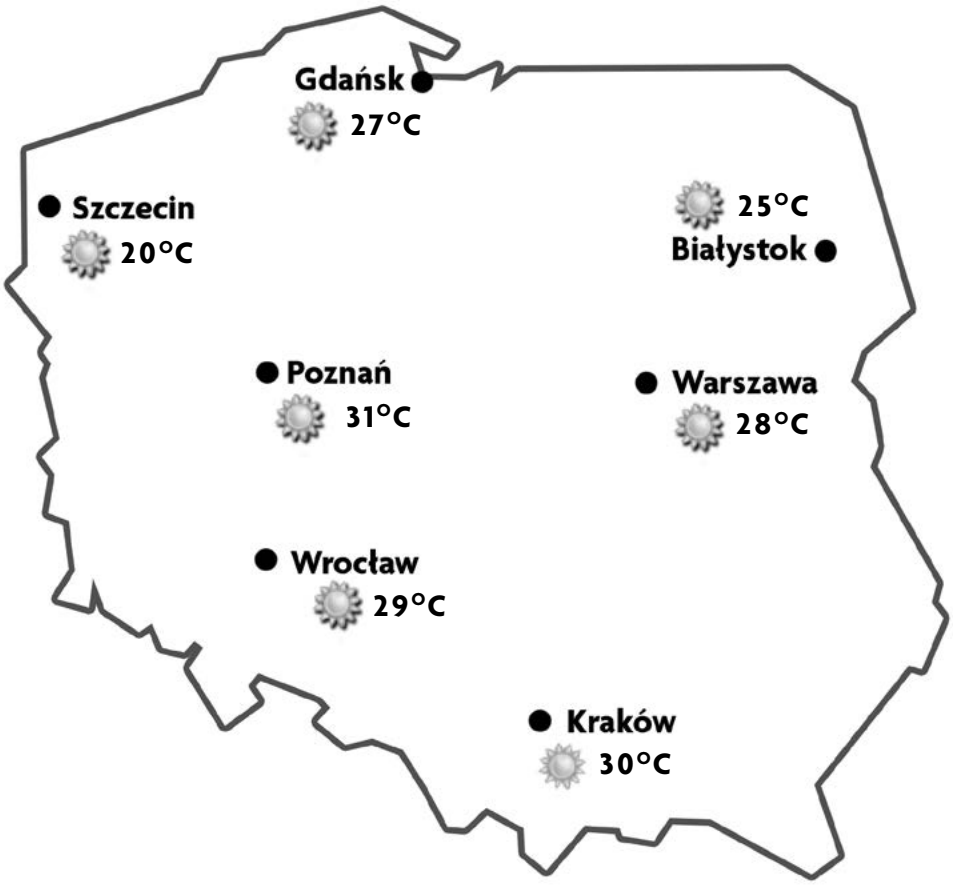

Przyjrzyj się mapie pogody w zadaniu 1 na s. 16 podręcznika. Oblicz różnicę wybranych par temperatur, korzystając z mapy pogody zamieszczonej poniżej. Do tabelki wpisz nazwy porównywanych miast oraz obliczoną różnicę.

miasto	miasto	różnica temperatur

IMIĘ: …….. DATA: ……

2.

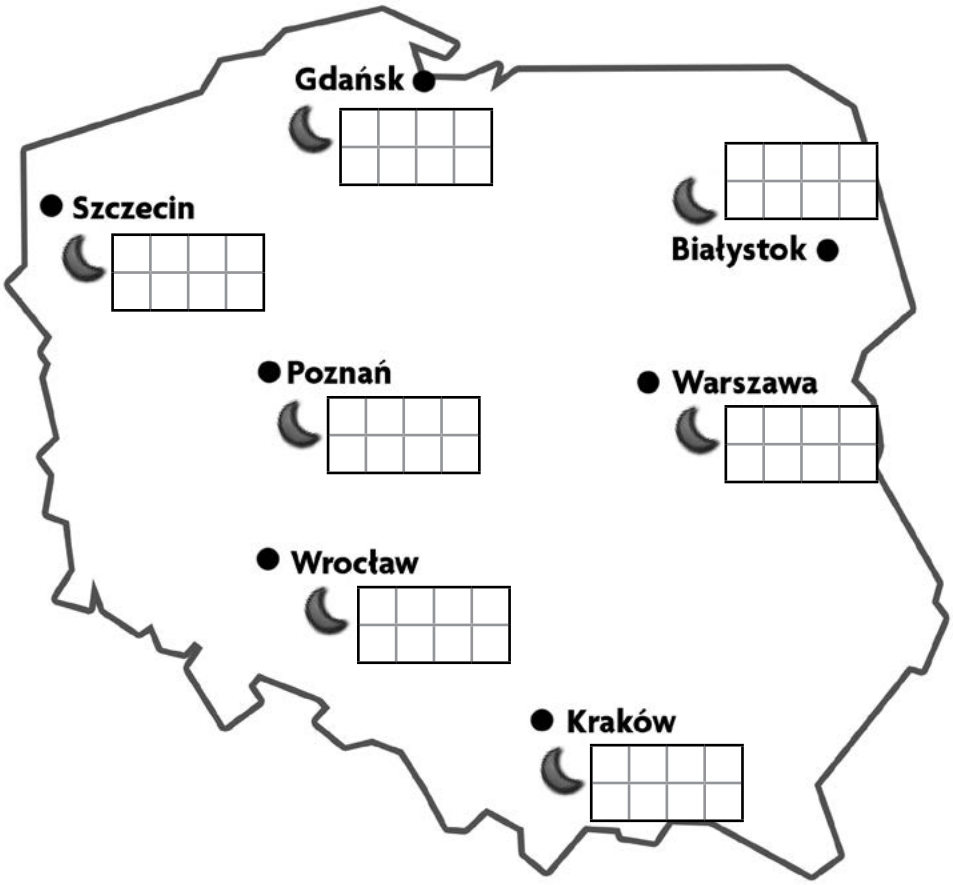

Uzupełnij nocną mapę pogody. Oblicz i wpisz temperaturę w ciągu nocy w różnych miastach. Wykorzystaj informacje z tabelki.

miasto	temperatura w ciągu dnia	różnica temperatur między dniem a nocą
Warszawa	26°C	10°C
Kraków	30°C	15°C
Białystok	23°C	14°C
Gdańsk	22°C	11°C
Szczecin	25°C	7°C
Poznań	27°C	9°C
Wrocław	29°C	16°C

1.

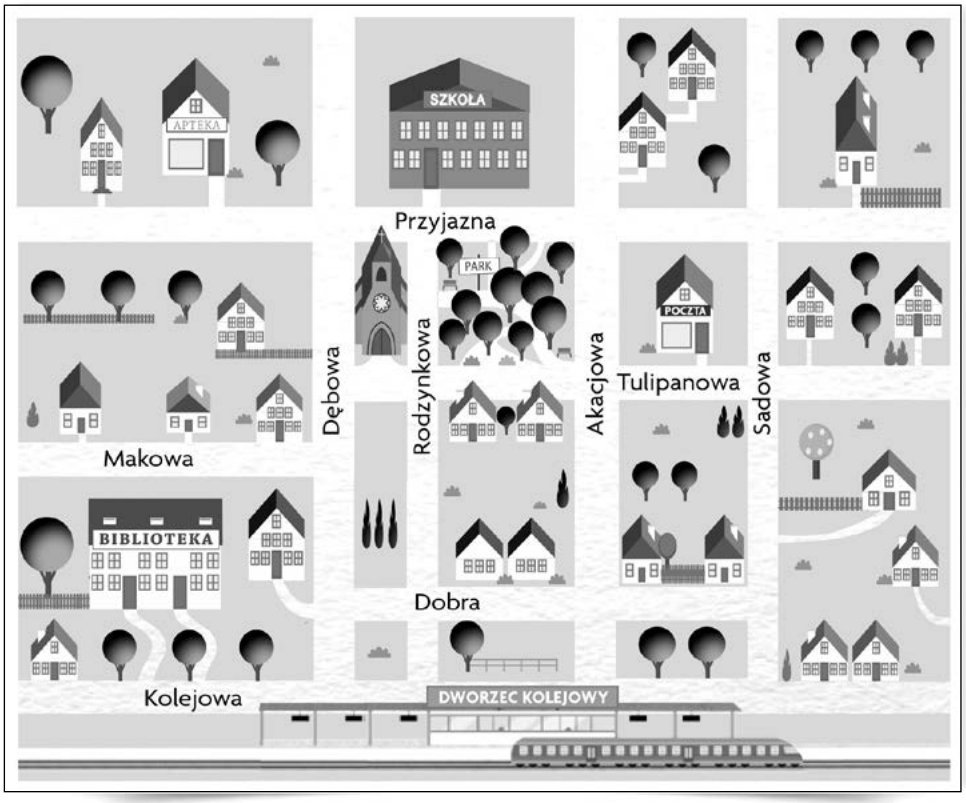

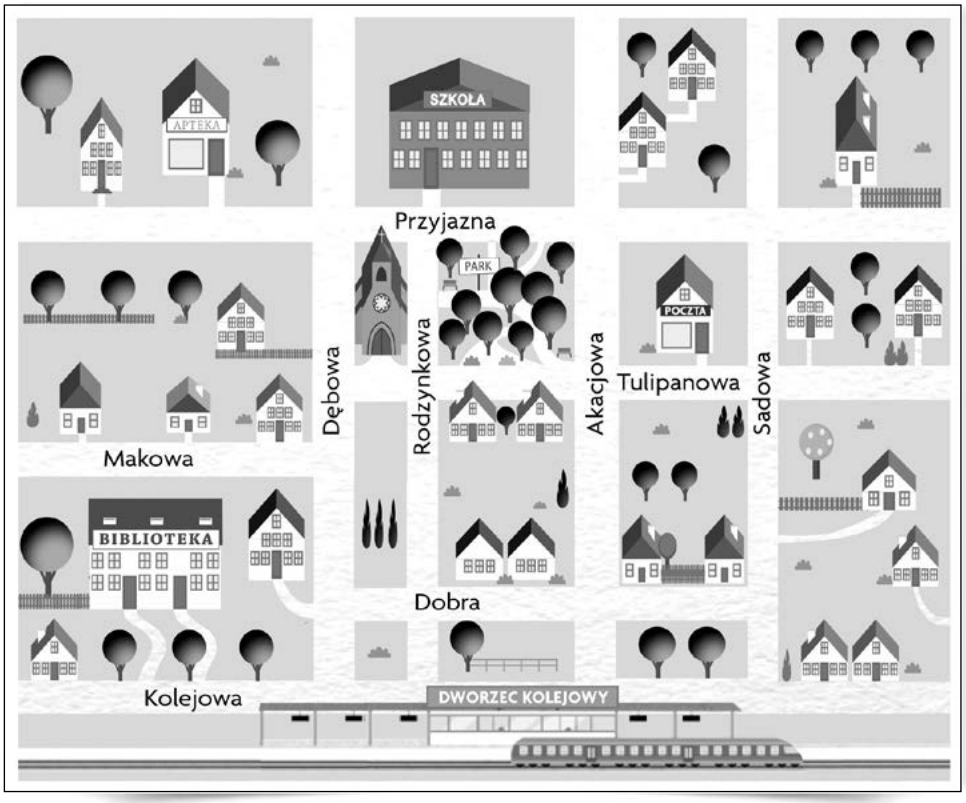

Przyjrzyj się uważnie mapce. Możesz na niej zaznaczać trasy zgodnie z poleceniem w zadaniu 1, s. 20 z podręcznika.

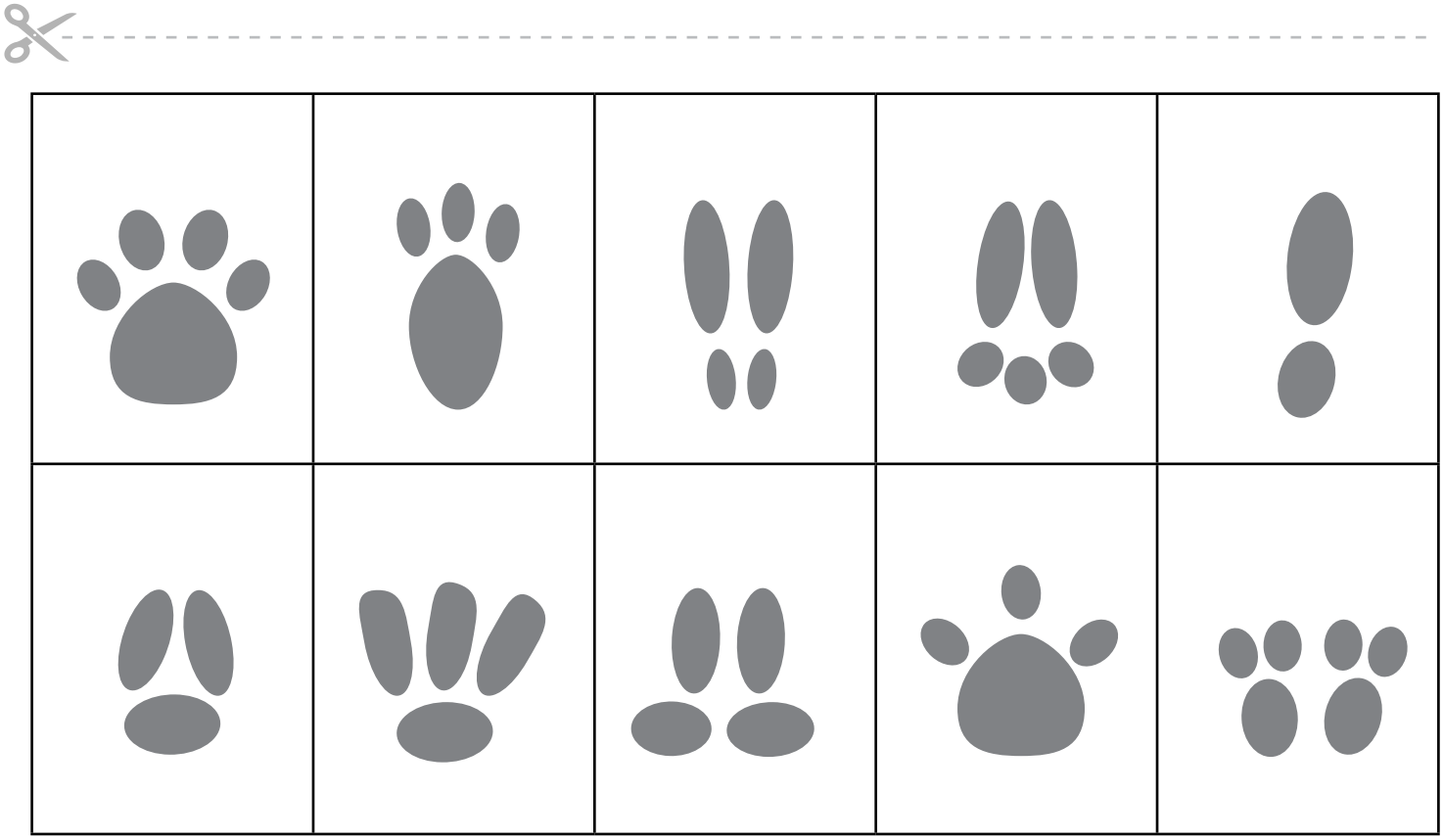

KARTA PRACY NR 7 IMIĘ: ……..…… DATA: ……

1	2	3	4	5	6	7	8	9	0
1	2	3	4	5	6	7	8	9	0
1	2	3	4	5	6	7	8	9	0
1	2	3	4	5	6	7	8	9	0
1	2	3	4	5	6	7	8	9	0

KARTA PRACY NR 8 IMIĘ: ……..... DATA: ……

1. Zapisz działania pod osią.
   Możesz sobie pomóc małymi strzałkami.

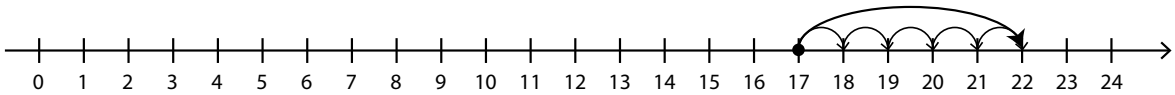

17+5=

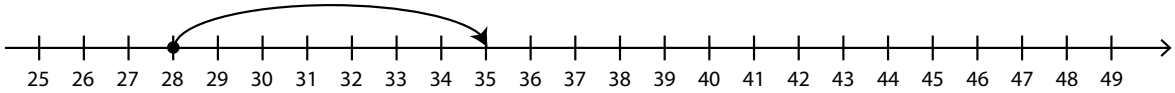

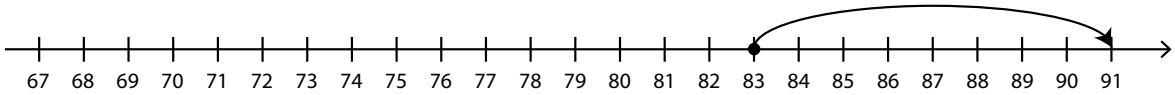

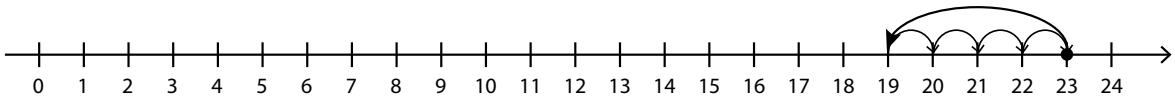

23-4=

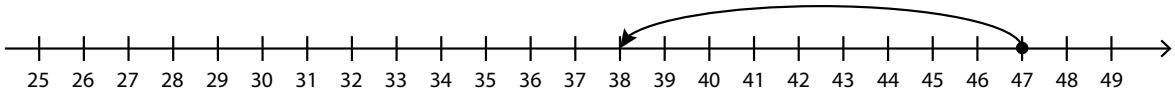

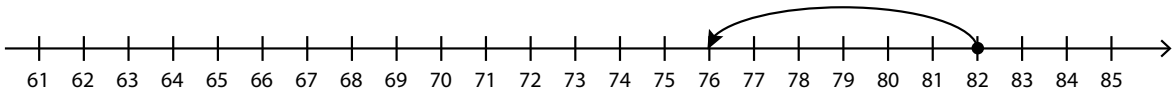

KARTA PRACY NR 9 IMIĘ: ……..... DATA: ……

1. W rozwiązaniu zadania 4 ze s. 37 podręcznika pomocna może być poniższa tabela. Uzupełnij w niej możliwe rozwiązania zadania.

100 świeczek		
czerwone	białe	żółte
30		
30		
30		
30		
30		
30		
30		
30		
30		
30		

Możesz też pomóc sobie rysunkiem.

Zapisz swoje spostrzeżenia i uwagi.

KARTA PRACY NR 11 IMIĘ: ……..... DATA: ……

•	1	2	3	4	5	6	7	8	9	10
1	1	2	3	4	5	6	7	8	9	10
2	2	4	6	8	10	12	14	16	18	20
3	3	6	9	12	15	18	21	24	27	30
4	4	8	12	16	20	24	28	32	36	40
5	5	10	15	20	25	30	35	40	45	50
6	6	12	18	24	30	36	42	48	54	60
7	7	14	21	28	35	42	49	56	63	70
8	8	16	24	32	40	48	56	64	72	80
9	9	18	27	36	45	54	63	72	81	90
10	10	20	30	40	50	60	70	80	90	100

1. Wytnij odpowiednią liczbę kwadratów. Ułóż własne modele zgodnie z zasadami przedstawionymi w zadaniach 1 i 2 na na s. 46 podręcznika.

1.

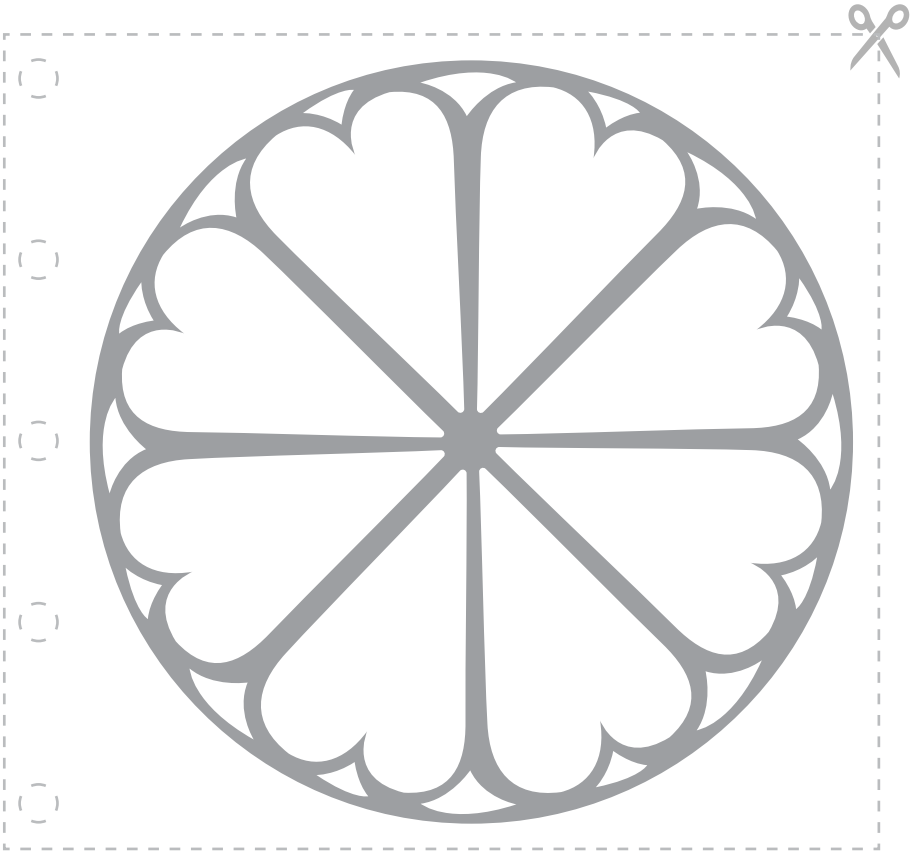

Doświadczenie z rozetą. Wytnij rozetę i wykonaj obrót. Co zauważasz?

2.

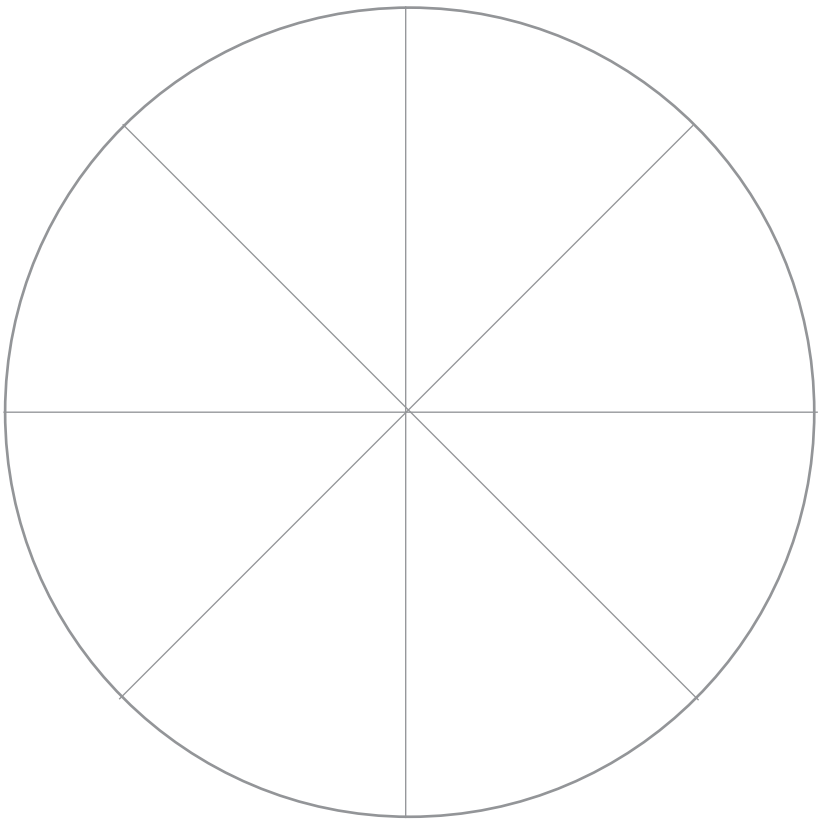

Zaprojektuj swoją rozetę.

IMIĘ: ……..…… DATA: ……

1.

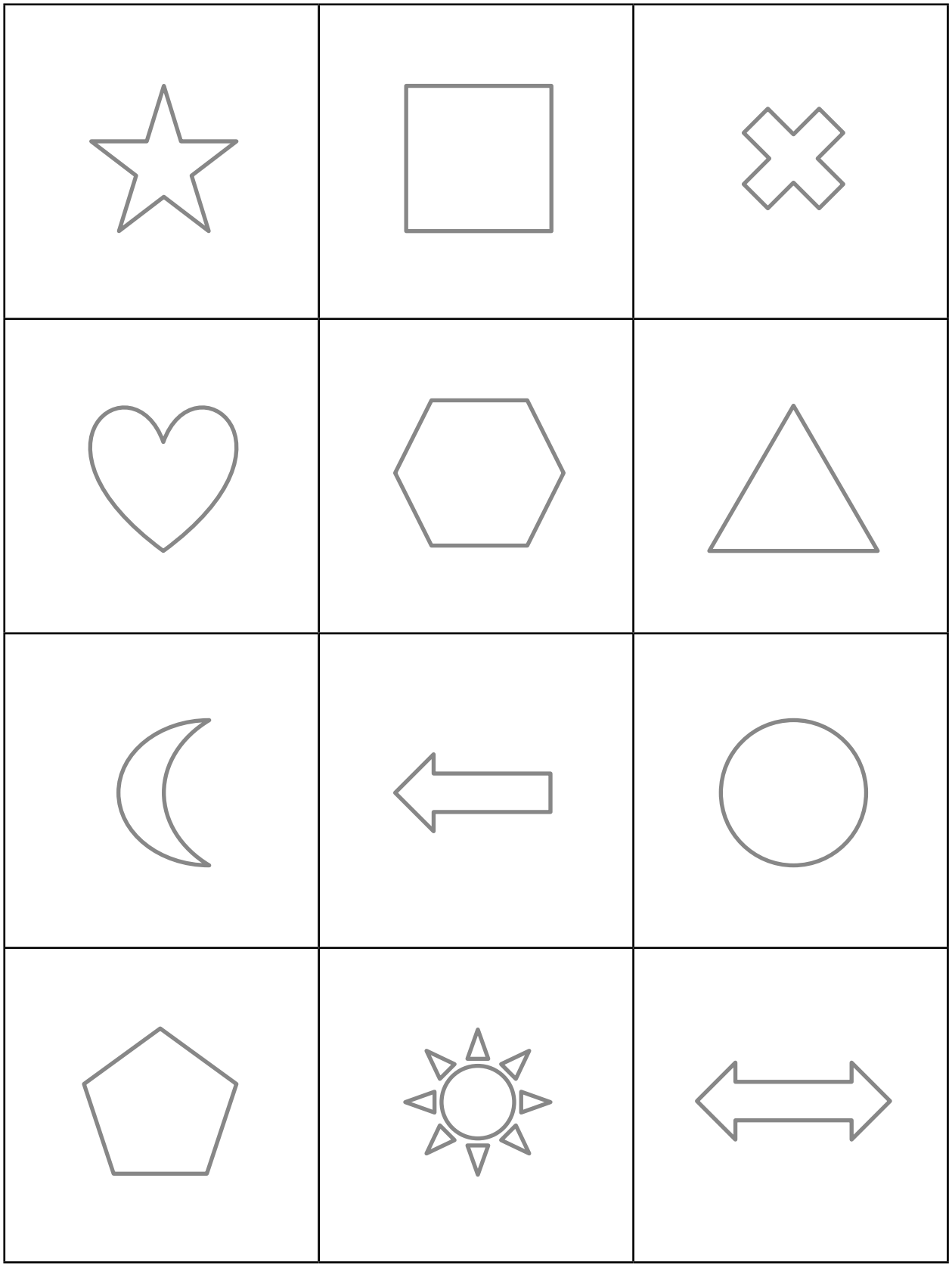

Wytnij karty z figurami. Wykorzystaj je do ćwiczeń w zadaniu 5 na s. 63 z podręcznika.

KARTA PRACY NR 14
STRONA 2

IMIĘ: ……..…… DATA: ……

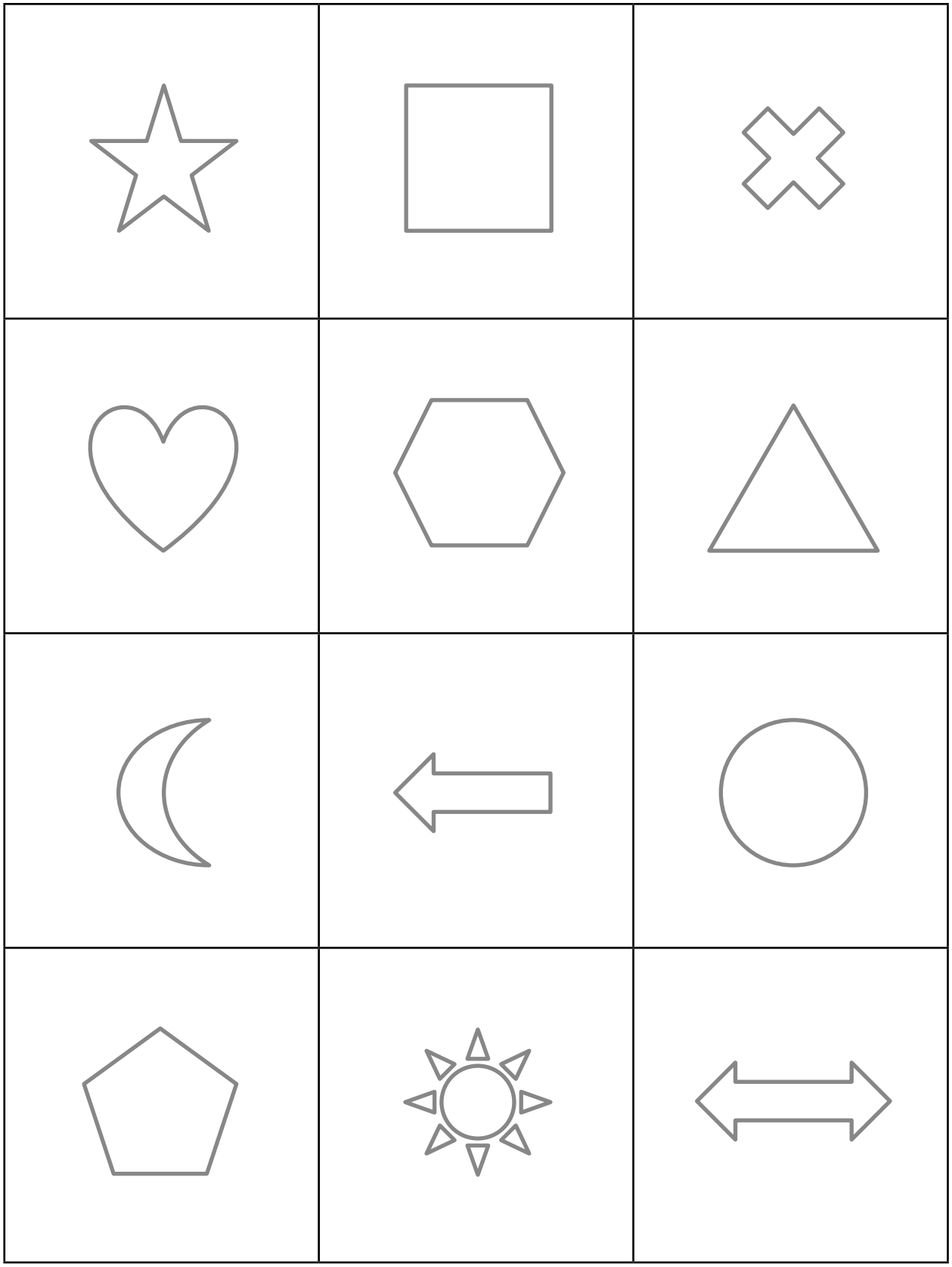

IMIĘ: ……..…… DATA: ……

1.

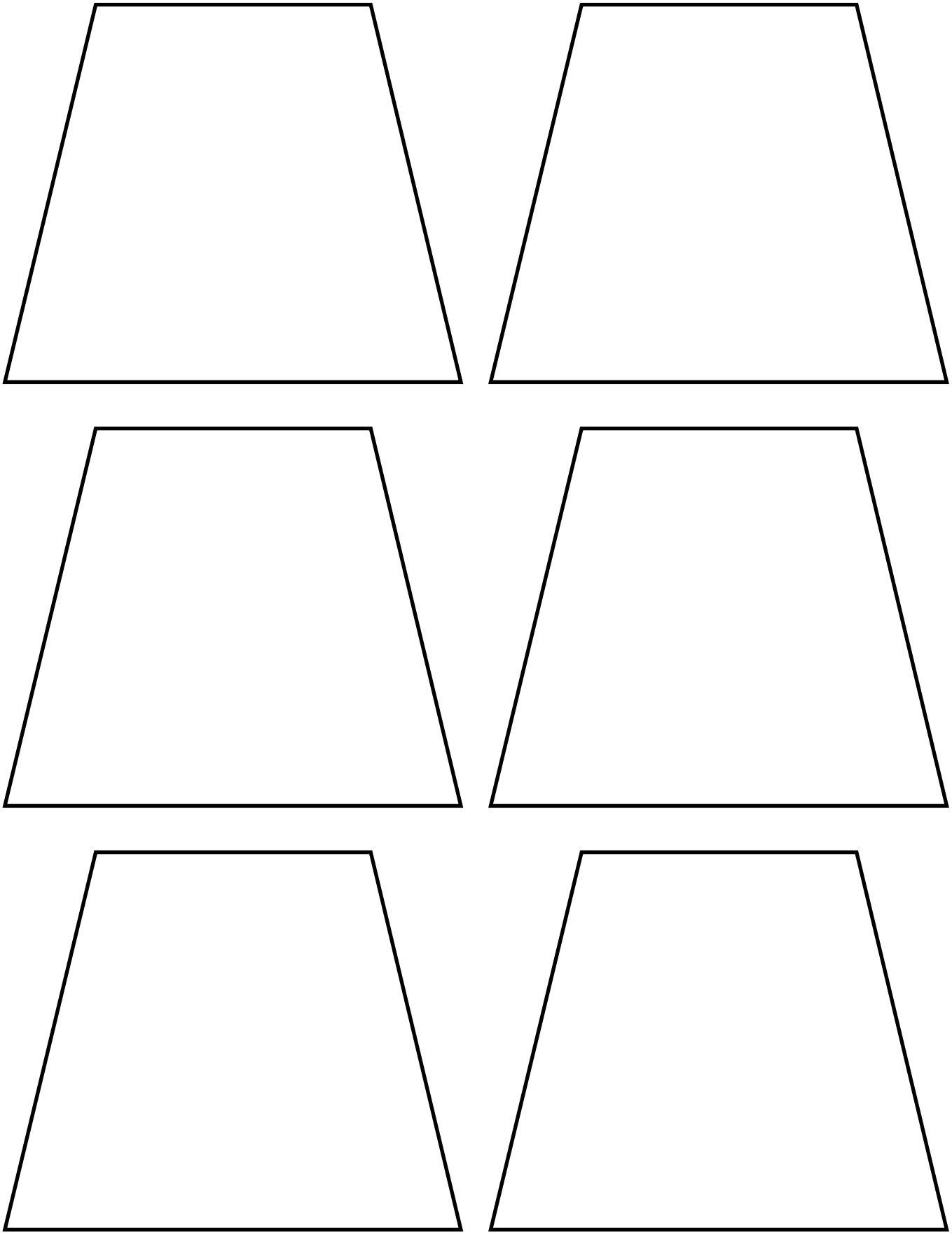

Wytnij figury. Ułóż i sklej paski z jednakowych figur.

KARTA PRACY NR 15
STRONA 2

IMIĘ: ……..... DATA: ……

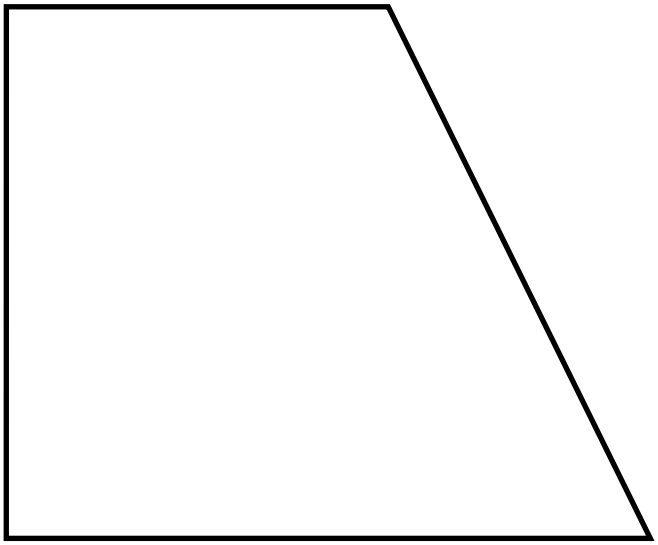

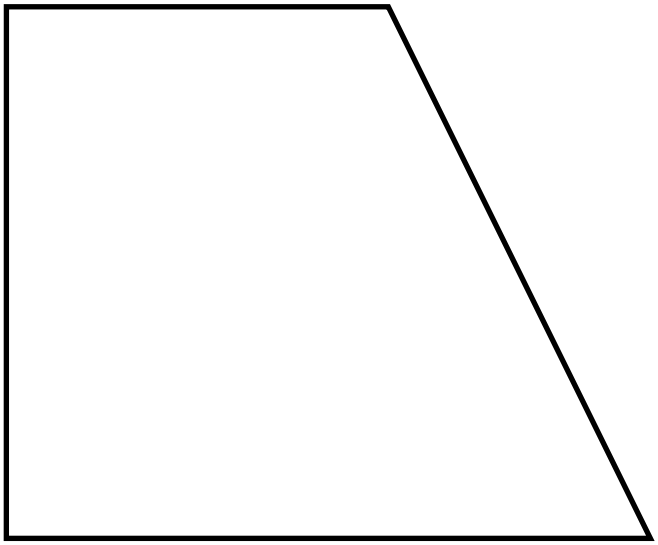

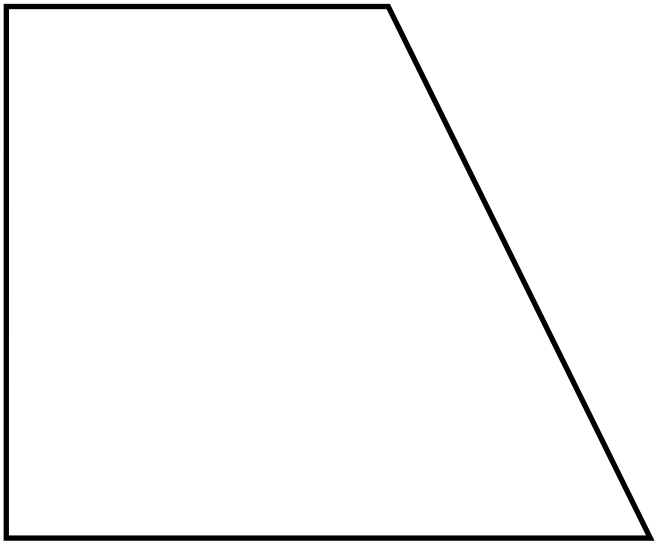

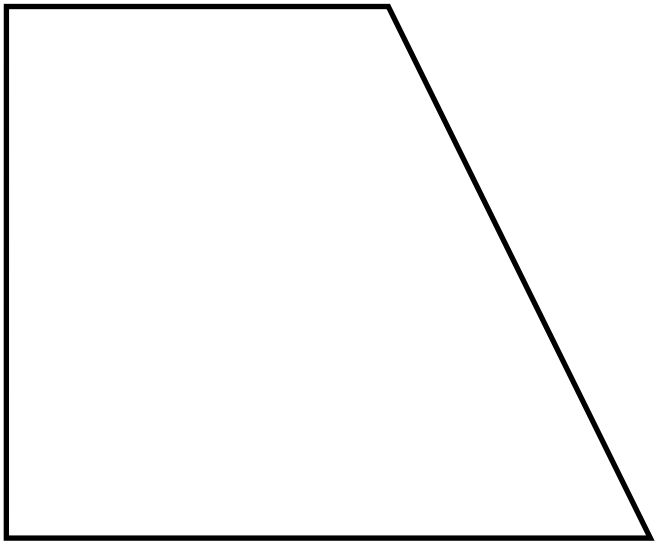

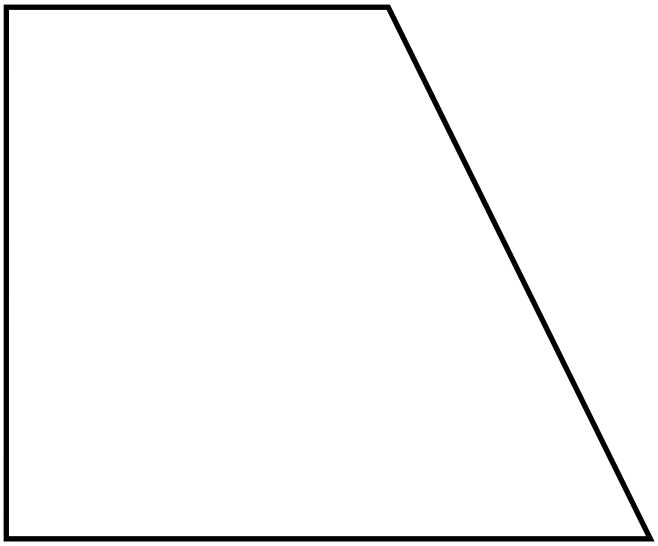

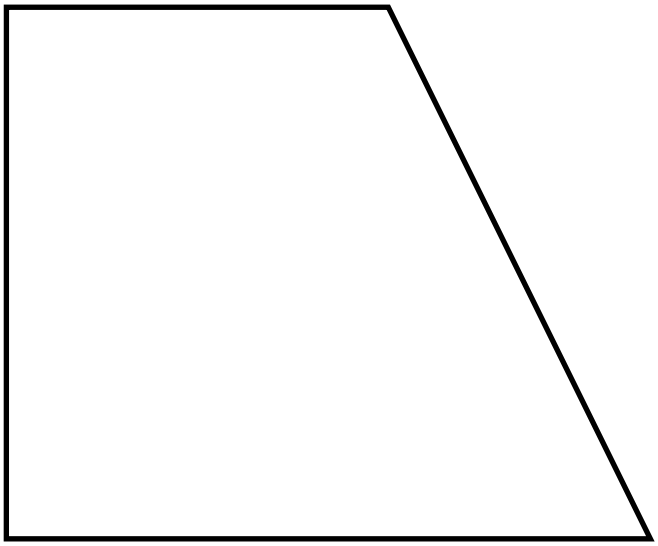

1. Uzupełnij tabelki.

+	12	33
25		
41		

+	32	44
34		
13		

2. W tabelkach usunięto pewne liczby. Uzupełnij puste pola.

+		21
	58	47
	86	75

+		
	75	83
43	57	65

KARTA PRACY NR 17 IMIĘ: …….. DATA: ……

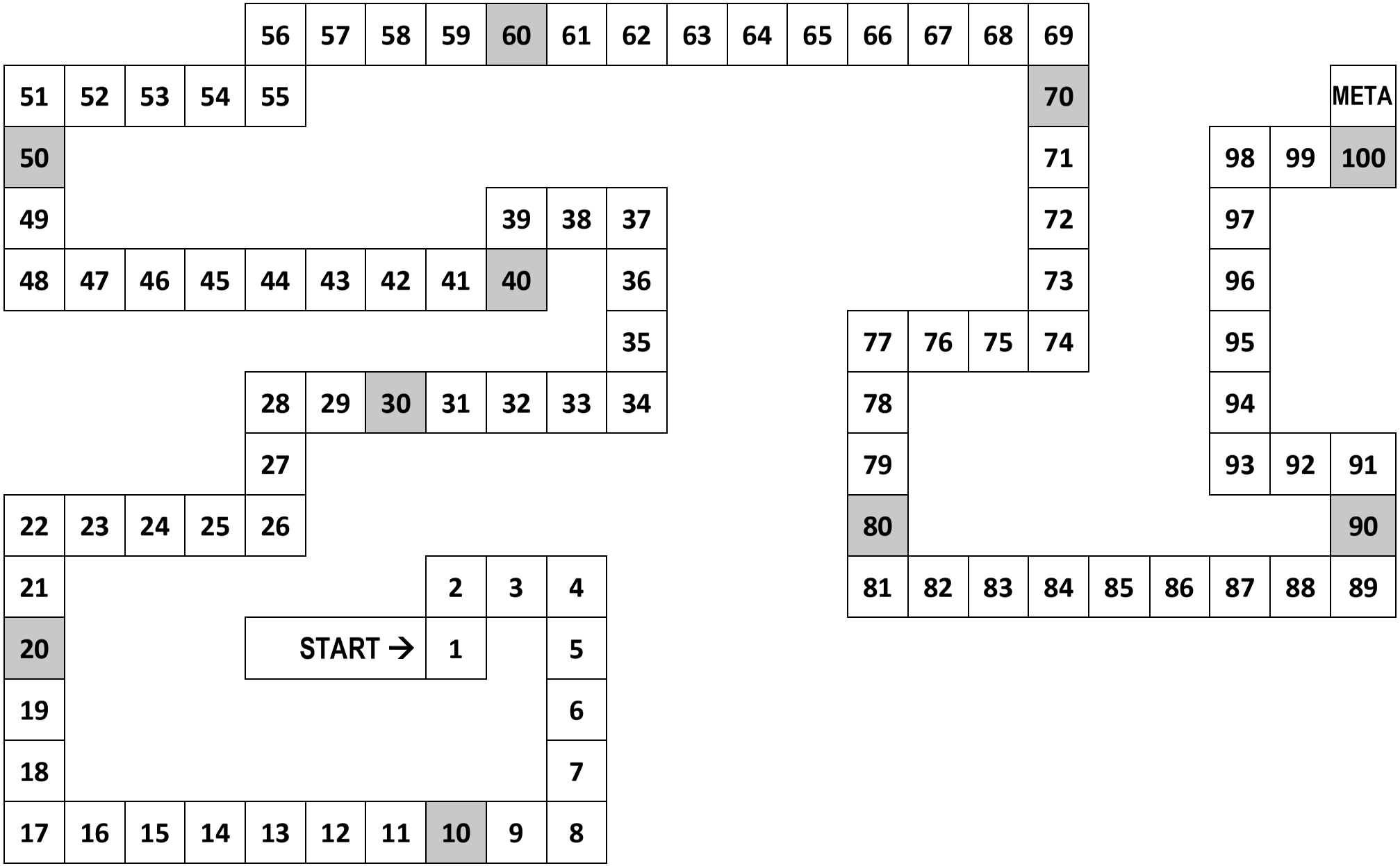

1. Pobawcie się motkiem wełny. Rzuć do kolegi motek i zaproponuj mu obliczenie działań, np.: 2 · 20, 3 · 10, 7 · 8.
   Kolega podaje wynik i odrzuca do ciebie motek. Teraz zamieńcie się rolami. Kolega może poprosić cię o wykonanie działań, np. 25 : 5, 14 : 2, 36 : 6. Dobrej zabawy!

2.

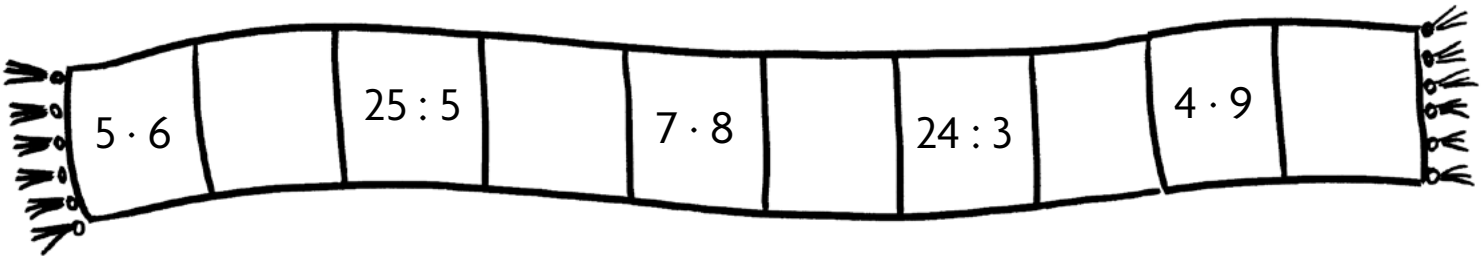

Rozwiąż działania na matematycznym szaliku.
   Na pasku za działaniem wpisz wynik. Pod szalikiem narysuj swój szalik z działaniami.

3.

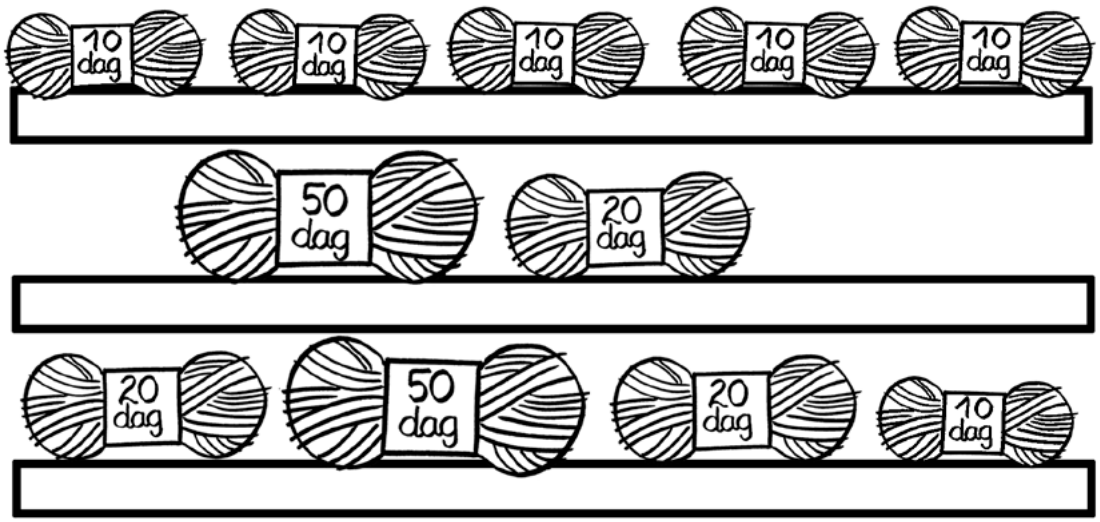

Motki z której półki ważą najwięcej? Pokoloruj je na czerwono. Która półka jest najmniej obciążona? Pokoloruj motki na tej półce na zielono.

IMIĘ: ……..... DATA: ……

1.

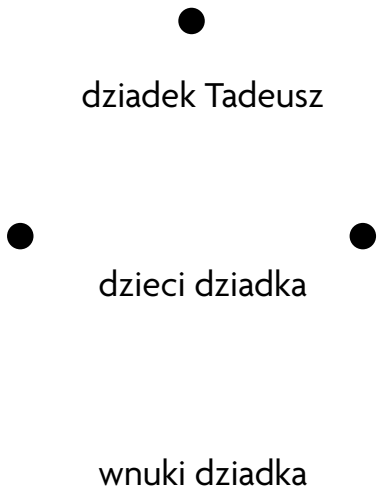

Dorysuj fragment drzewa genealogicznego pewnej rodziny zgodnie z treścią zadania. Dziadek Tadeusz ma dwoje dzieci. Każde dziecko dziadka ma po tyle samo dzieci.

2. Narysuj fragment drzewa genealogicznego pewnej rodziny godnie z treścią zadania. Prababcia Ludwika ma dwoje dzieci. Każde dziecko prababci ma po tyle samo dzieci. Wnuki prababci też mają po tyle samo dzieci. Ile prawnuków ma prababcia Ludwika?

IMIĘ: ……..... DATA: ……

3. Krzyś porządkuje zdjęcia. Zebrał aż 100 zdjęć swojej rodziny. Połowę zdjęć zeskanował i umieścił na kilku paskach fototapety, po 5 zdjęć na każdym pasku. Ile pasków fototapety przygotował?

Krzyś resztę zdjęć powkładał do albumu po tyle samo zdjęć na stronie. Na szczęście zmieściły się wszystkie. Narysuj jedną stronę albumu ze zdjęciami Krzysia. Ile takich stron zostało uzupełnionych zdjęciami?

SPRAWNOŚĆI MATEMATYCZNE

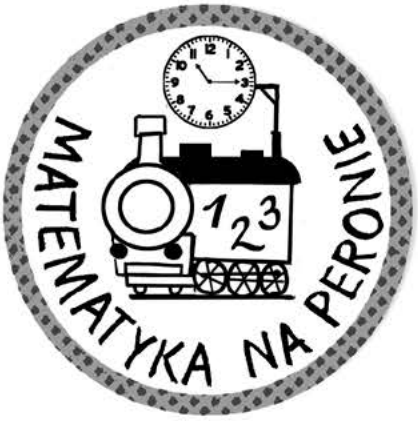

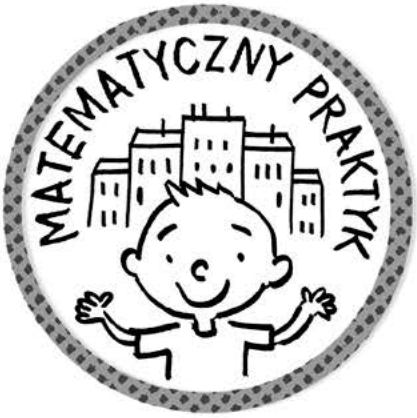

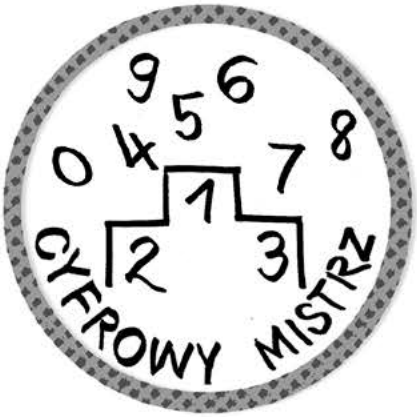

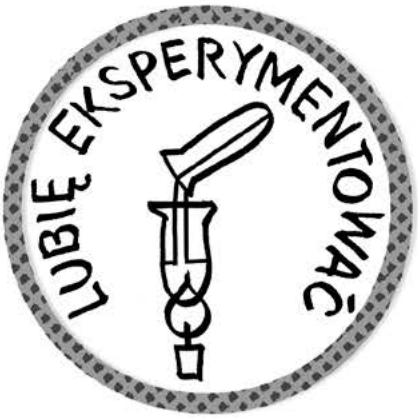

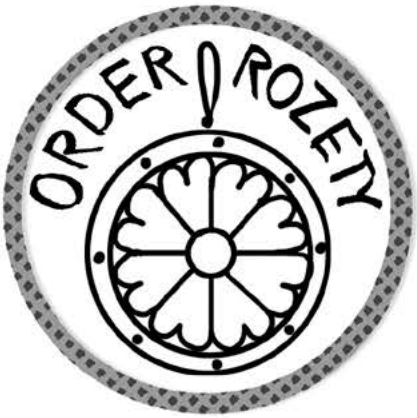

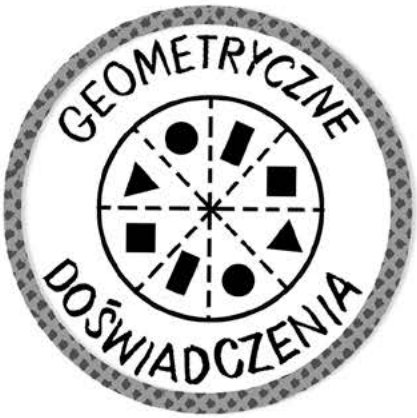

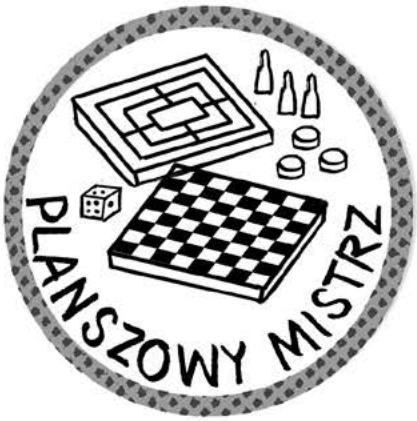

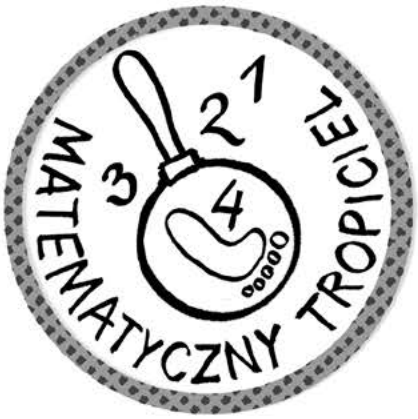

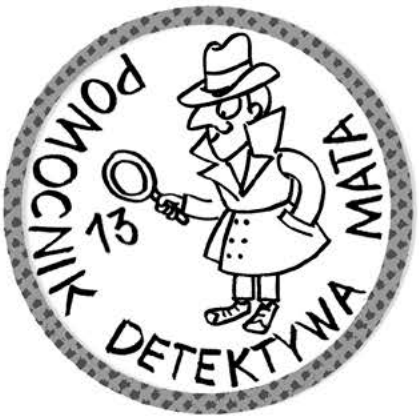

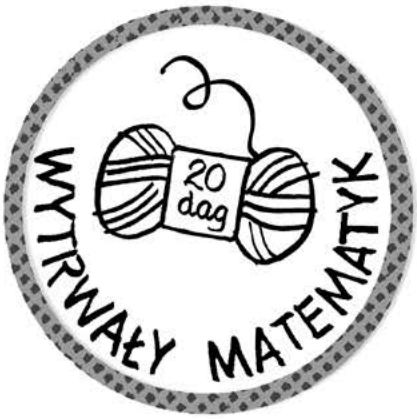

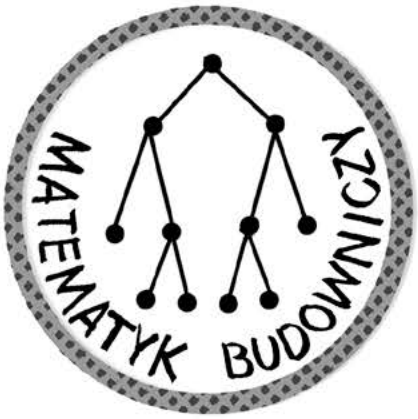

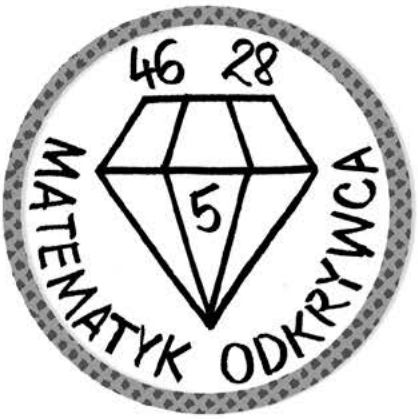

IMIĘ: ……..... DATA: ……

1. Przeczytaj uważnie treść zadania. Podkreśl zdanie, które jest niepotrzebne do rozwiązania matematycznej zagadki. Wykonaj obliczenia, odpowiedz na pytanie.

Tata Oli poszedł do księgarni. Kupił książkę za 25 zł. To był duży album o motylach. Ta książka miała 30 cm wysokości i 20 cm szerokości. Wybrał też przewodnik po Polsce za 30 zł. Za zakupy zapłacił banknotem 100 zł. Ile otrzymał reszty?

2. Przeczytaj uważnie treść zadania. Podkreśl zdanie, które jest niepotrzebne do jego rozwiązania.

Tomek porządkował zdjęcia w albumie. 36 zdjęć postanowił zaprezentować w albumie na mniej niż dziesięciu stronach. 10 zdjęć zrobiono nad morzem, 20 zdjęć w górach, a 6 zdjęć w domu Tomka. Tomek wkładał zdjęcia po tyle samo na każdej stronie albumu. Ile stron albumu może być uzupełnionych? Wykonaj obliczenia i odpowiedz na pytanie.

IMIĘ: ……..…… DATA: ……

3.

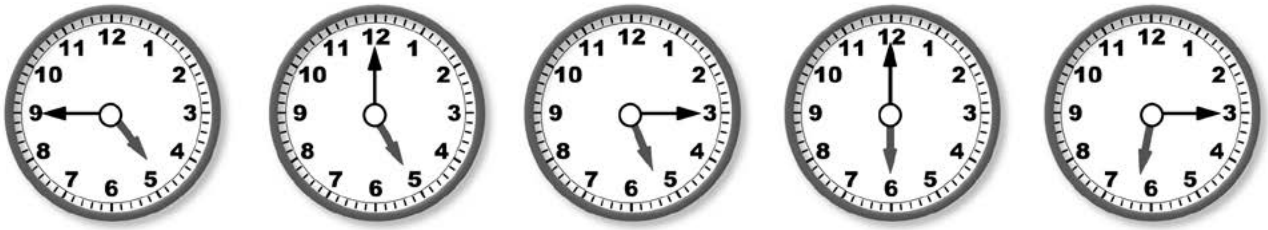

Ułóż własne zadanie na podstawie ilustracji.
   Wykonaj obliczenia i odpowiedz na pytanie.

4. Ułóż własne zadanie na podstawie własnych rysunków.
   Narysuj kilka przedmiotów.
   Wykonaj obliczenia i odpowiedz na pytanie.